Thème 2 : Interactions et mouvement **Activité expérimentale**

Séquence 4 : Mouvement et forces

Les différents types de mouvement

CONTEXTE DU SUJET

Comment calculer la vitesse et l'accélération d'un système à partir de l'équation de sa trajectoire et ce dans différents types de mouvements (rectiligne uniforme, accéléré, circulaire…) ?

PREMIERE PARTIE : ETUDE DU MOUVEMENT RECTILIGNE D'UN CAMION

Afin de mesurer les émissions polluantes des véhicules, on les soumet à différents « cycles » : accélérations, décélérations et paliers à vitesse constante.

Un technicien décide de modéliser ces tests à l'échelle du laboratoire en utilisant un camion jouet en mouvement sur un plan incliné ou un plan horizontal afin de comprendre comment calculer la vitesse et l'accélération de ce dernier dans chacun des cas.

QUELQUES DOCUMENTS

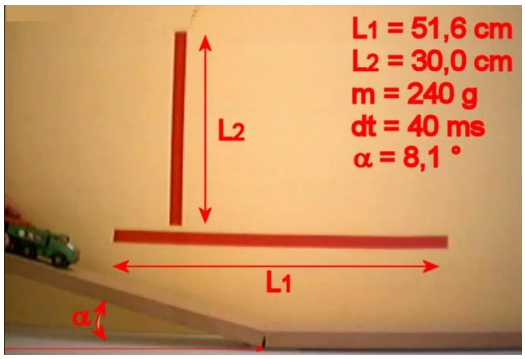

Document 2 : Utilisation de l'atelier scientifique : Généris 5+

Document 1 : Modélisation d'un test d'accélération d'un véhicule

On modélise un test d'un véhicule sur une piste avec un jouet initialement immobile qui peut se déplacer sans frottement sur un rail incliné puis sur une piste horizontale.

Ce logiciel permet d'étudier une vidéo en pointant des positions de l'objet étudié.

Une notice d'utilisation est disponible sur votre paillasse.

Mode d'emploi simplifié d'un pointage avec le logiciel GENERIS 5+

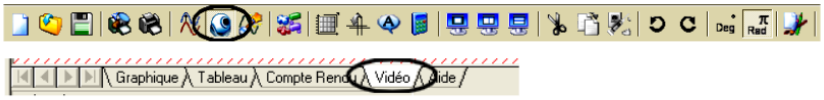

Ouvrir l'atelier « Vidéo » et la fenêtre « Vidéo »

Ouvrir l'onglet « Traitement manuel » dans l'atelier « Vidéo »

Document 3 : Rappels coordonnées d'un vecteur

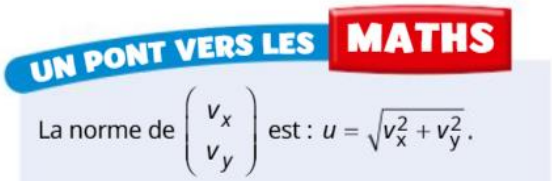

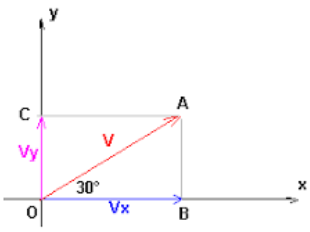

RÉALISER

- Ouvrir l'atelier scientifique Physique-Chimie.
- Ouvrir le fichier vidéo.

- Effectuer les réglages cités précédemment puis pointer le centre d'une roue du camion sur la partie inclinée du mouvement. (La barre horizontale mesure 51.6 cm)
- Afficher les courbes x(t) et y(t) à l'aide du logiciel en cliquant sur l'onglet Graphique.

Faire vérifier les courbes

1. Comment décririez-vous ce mouvement ? rectiligne accéléré

- Cliquer sur l'onglet Tableau en bas de votre écran. Ce tableau fonctionne de façon semblable à Excel et permet de réaliser des calculs à partir des pointages effectués.
- Dans une nouvelle colonne, créer la grandeur « vx calculée » (composante horizontale du vecteur vitesse $\vec{v}$) puis créer le formalisme qui permet de calculer vx à partir de vos connaissances de l'activité 1. Vous pourrez choisir la méthode de votre choix (centrée ou non).
- Faire de même avec une nouvelle grandeur nommée « vy calculée » (composante verticale du vecteur vitesse $\vec{v}$).
- Enfin créer la grandeur « v calculée », norme du vecteur vitesse $\vec{v}$.

Faire vérifier le tableau de valeurs

Le technicien se procure le document qui suit :

Document 4 : Un pont vers les maths

Le vecteur vitesse $\vec{v}$ est la dérivée du vecteur position $\overrightarrow{OM}$ tout comme le vecteur accélération est la dérivée du vecteur vitesse $\vec{v}$ et la dérivée seconde du vecteur opposition $\overrightarrow{OM}$.

UN PONT VERS LES MATHS

Calcul des composantes des vecteurs vitesse et accélération à partir des coordonnées de positions :

$$\vec{v} = \frac{d\overrightarrow{OM}}{dt} = \begin{pmatrix} \frac{dx}{dt} \\ \frac{dy}{dt} \end{pmatrix} \qquad \vec{a} = \frac{d\vec{v}}{dt} = \begin{pmatrix} \frac{dv_x}{dt} \\ \frac{dv_y}{dt} \end{pmatrix} = \begin{pmatrix} \frac{d^2x}{dt^2} \\ \frac{d^2y}{dt^2} \end{pmatrix}$$

- Utiliser les fonctionnalités du logiciel pour vérifier les affirmations de ce document. Pour se faire, vous utiliserez l'outil « dérivée » afin d'utiliser les grandeurs « vx » et « vy » puis vous calculerez la norme « v » du vecteur vitesse.

t	X	Y	vx_calculée	vy_calculée	v_calculée	vx	vy	v
s	m	m	m*s^-1	m*s^-1	m*s^-1	m*s^-1	m*s^-1	m*s^-1
0,000	0,077	0,135				0,095	-0,063	0,114
0,040	0,083	0,133	0,142	-6,32E-02	0,156	0,142	-0,063	0,156
0,080	0,089	0,130	0,190	-6,32E-02	0,200	0,190	-0,063	0,200
0,120	0,099	0,128	0,285	-7,90E-02	0,295	0,285	-0,079	0,295
0,160	0,111	0,124	0,379	-1,11E-01	0,395	0,379	-0,111	0,395
0,200	0,129	0,119	0,506	-1,42E-01	0,526	0,506	-0,142	0,526
0,240	0,152	0,113	0,617	-1,74E-01	0,641	0,617	-0,174	0,641
0,280	0,178	0,105	0,680	-1,90E-01	0,706	0,680	-0,190	0,706
0,320	0,206	0,097	0,775	-2,37E-01	0,810	0,775	-0,237	0,810
0,360	0,240	0,086	0,885	-2,53E-01	0,921	0,885	-0,253	0,921
0,400	0,277	0,077	0,980	-2,69E-01	1,016	0,980	-0,269	1,016
0,440	0,319	0,065	1,075	-3,00E-01	1,116	1,075	-0,300	1,116
0,480	0,363	0,053	1,217	-2,85E-01	1,250	1,217	-0,285	1,250
0,520	0,416	0,042				1,360	-0,269	1,386

Faire vérifier le tableau de valeurs

2. Comparer les valeurs de « vx calculée » et « vy calculée » à « vx » et « vy ». Que constatez-vous ?

On a des valeurs identiques par la méthode centrée, similaires par la méthode non centrée (le pointage des premiers points manque de précision)

Nous utiliserons dorénavant les données du document 4 et donc les fonctionnalités du logiciel avec l'outil « dérivée » pour calculer les grandeurs « v_x » et « v_y » ou « a_x » et « a_y », coordonnées des vecteurs vitesse $\vec{v}$ et accélération $\vec{a}$.

REALISER

Le technicien pense avoir compris et décide maintenant d'étudier le mouvement du camion sur le plan horizontal.
A vous de jouer !

- Ouvrir à nouveau la vidéo puis effectuer les réglages nécessaires pour faire le pointage d'une des roues du camion pour le mouvement sur le plan horizontal.

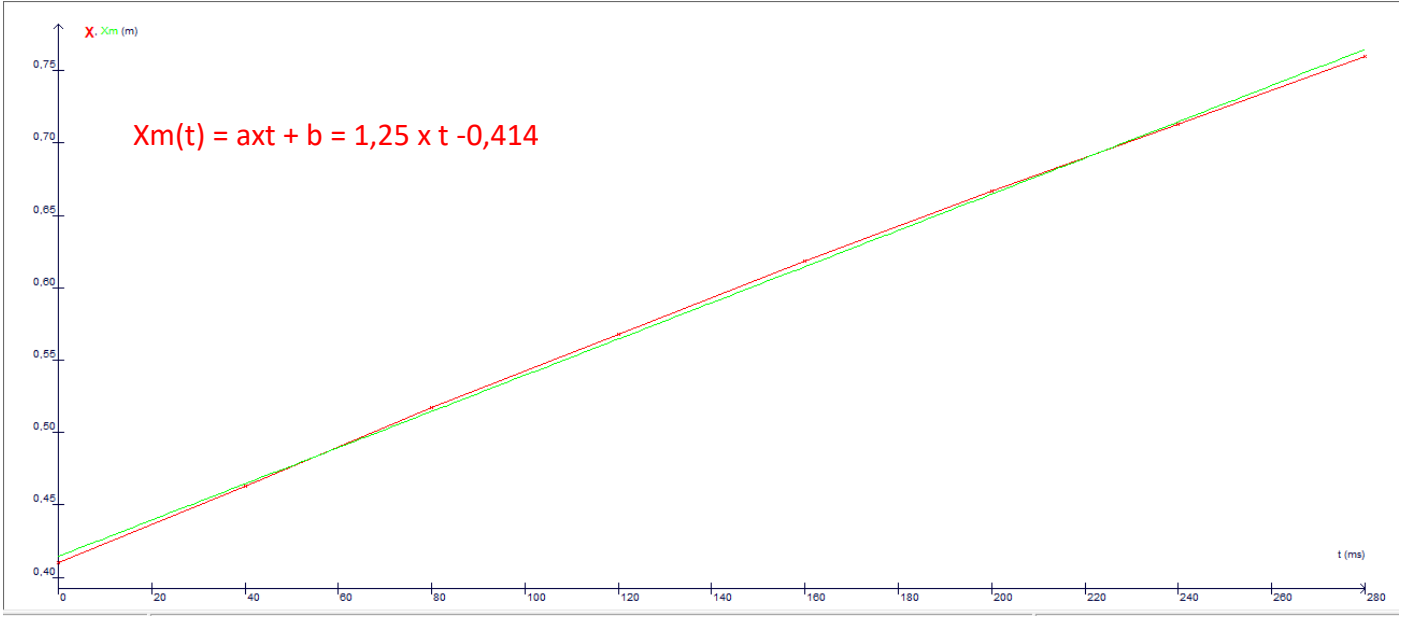

- Affichez sur le graphique la courbe x = f(t) puis la modéliser par une équation mathématique à l'aide de l'outil modélisation. Cette grandeur modéliser sera notée Xm.

- Utiliser les fonctionnalités pour calculer et afficher la norme v(t) du vecteur vitesse $\vec{v}$ ainsi que a(t), celle du vecteur accélération $\vec{a}$ (vous pourrez pour lisser les imprécisions de pointage, utiliser l'outil dérivée sur Xm pour calculer la vitesse).

t	X	Y	Xm	v	a
s	m	m	m	m*s^-1	m*s^-2
0,040	0,463	0,033	0,464	1,2509	0,000
0,080	0,517	0,030	0,514	1,251	0,000
0,120	0,568	0,030	0,565	1,251	0,000
0,160	0,618	0,030	0,615	1,251	0,000
0,200	0,666	0,032	0,665	1,251	-0,000
0,240	0,713	0,029	0,715	1,2509	-0,000
0,280	0,760	0,032			

3. Comment décrivez-vous le mouvement ainsi étudié ? Justifier à partir de l'équation de modélisation Xm(t)

Mouvement rectiligne et uniforme

Le mouvement étant à l'horizontale, on peut négliger la composante suivant l'axe des y.

Donc $v = \frac{dXm(t)}{dt} = Xm'(t) = 1{,}25$ et $a = \frac{dv}{dt} = 0$

On démontre bien que la vitesse est constante et que l'accélération est nulle ce qui est cohérent avec un mouvement et uniforme

- Imprimer vos courbes.

Faire vérifier les courbes

DEUXIEME PARTIE : LA CENTRIFUGEUSE HUMAINE

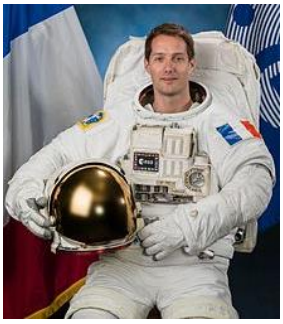

« Ces dernières semaines, j'ai passé l'essentiel de mon temps à la Nasa à Houston et à Cologne, au Centre d'entrainement des astronautes Européen. !au programme : quelques séances de simulation sur le bras robot, le test des gants de mon scaphandre […] et un peu de centrifugeuse. […]
La centrifugeuse, j'aime bien. C'est marrant. Assez comparable à un manège en fait. »
Voici un extrait du journal de bord de Thomas Pesquet écrit durant sa préparation pour sa première expédition vers l'ISS.
Lors de missions spatiales, les astronautes comme lui subissent de fortes accélérations en particulier au décollage. Pour être en mesure de les supporter, ils ont été préalablement entrainés à l'aide de centrifugeuse. Quand ils s'en approchent, même les astronautes ont des sueurs froides.
On souhaite comprendre les valeurs annoncées pour l'accélération dans une telle machine.

QUELQUES DOCUMENTS

Document 1 : Centrifugeuse humaine

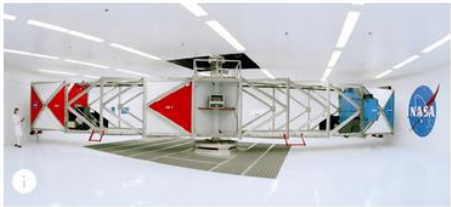

Une centrifugeuse humaine est un appareil destiné à simuler l'énorme accélération ressentie par les spationautes lors du décollage des fusées. Dans des salles dédiées, la cabine, distante d'une dizaine de mètres de l'axe de rotation, peut atteindre des vitesses vertigineuses. La première phase du mouvement consiste à amener la cabine progressivement d'une vitesse nulle à une vitesse v. Ensuite, le mouvement de la cabine reste uniforme. L'accélération a ressentie par l'astronaute peut alors être très forte, jusqu'à 10 fois la valeur de l'accélération de pesanteur g=9,81 m·s^{-2}.

Document 2 : Vidéo France 2

La centifugeuse reproduit les conditions vécues par Thomas Pesquet et ses confrères, à bord d'une fusée Soyouz, quand elle monte à toute vitesse dans l'espace. Les astronautes encaissent alors une forte accélération et peuvent peser jusqu'à quatre fois leur poids. Pour entraîner le corps, même le plus endurci, à subir ces accélérations brutales, l'institut de recherche biomédical des armées fait tourner cette machine à très grande vitesse. Tous les pilotes de chasse français doivent ainsi passer dans ce fauteuil avant de piloter un avion.

Vidéo

Document 3 : Black Out

Document 4 : Position de la cabine d'une centrifugeuse

Pour obtenir une accélération de 4g (g = 9,81 m.s^{-2}), la cabine d'une centrifugeuse est mise en rotation.
On enregistre ses coordonnées toutes les Δt = 200 ms. La norme de la vitesse de la cabine augmente pendant un demi-tour : de t = 0s à t = 2,65 s, v(t) = kt avec k = 6,26 m.s^{-2}. Puis elle est constante avec v(t) = 16,6 m.s^{-1}.

Document 5 : Le repère de Frenet

Le repère de Frenet utilise deux vecteurs unitaires partant du point M :
– le **vecteur tangentiel** $\vec{u}_t$, tangent à la trajectoire et orienté dans le sens du mouvement ;
– le **vecteur normal** $\vec{u}_n$, perpendiculaire à $\vec{u}_t$ et orienté vers l'intérieur de la courbure.

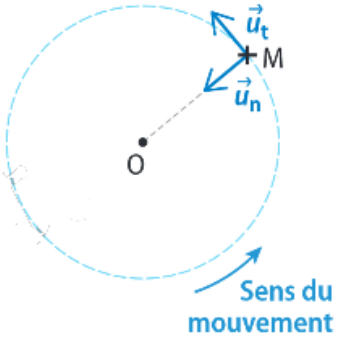

Repère de Frenet $(M ; \vec{u}_t, \vec{u}_n)$ pour l'étude d'un mouvement circulaire.

Dans ce repère :
– le vecteur vitesse $\vec{v}$ est colinéaire à $\vec{u}_t$ et de même sens : $\vec{v} = v\,\vec{u}_t$;
– le vecteur accélération $\vec{a}$ a une coordonnée tangentielle a_t et une coordonnée normale a_n :

$$\vec{a} = a_t\,\vec{u}_t + a_n\,\vec{u}_n$$

Pour un mouvement circulaire de rayon R :

$$\vec{a} = \frac{dv}{dt}\,\vec{u}_t + \frac{v^2}{R}\,\vec{u}_n$$

RÉALISER

- Exécuter le programme python centrifugeuse.py, qui trace les positions de la cabine lors du premier tour.

4. Caractériser les deux phases du mouvement. L'accélération est-elle nulle dans une de ces phases ?

Phase 1 : circulaire accéléré
Phase 2 : circulaire et uniforme

- En utilisant la méthode de calcul centrée (activité 1), modifier le programme afin de calculer les coordonnées des vecteurs vitesse $\vec{v}$ et accélération $\vec{a}$.

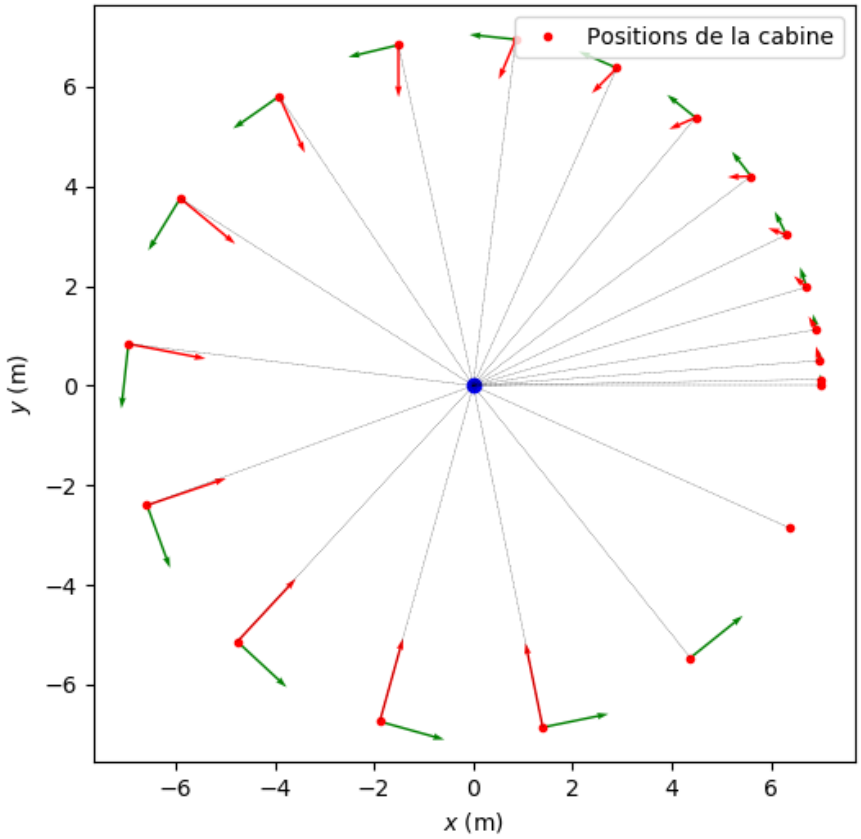

5. Commenter les directions et sens du vecteur vitesse $\vec{v}$ lors des deux phases étudiées.

Phases 1 et 2 : vecteur vitesse est tangent à la trajectoire dans le sens du mouvement

6. Faire de même pour le vecteur accélération $\vec{a}$.

Phase 1 : vecteur accélération est orienté vers l'intérieur de la trajectoire, direction se rapproche de celle du rayon

Phase 2 : direction suivant le raton et le sens vers le centre de la trajectoire

- Exécuter le programme python entrifugeuse_frenet.py. Ce programme trace les coordonnées a_n et a_t du vecteur accélération $\vec{a}$ dans le repère de Frenet, obtenues à partir des coordonnées calculées a_x et a_y.

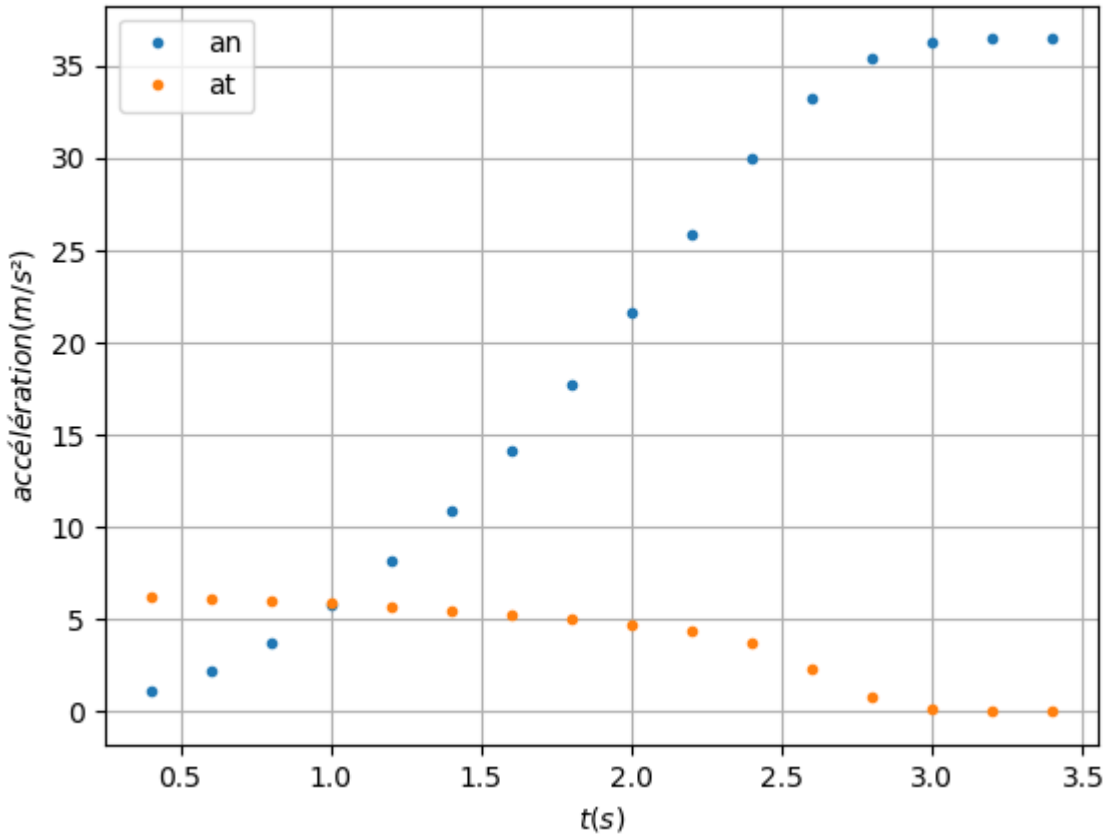

7. La coordonnée a_t est au départ positive. Justifier cette observation à partir de l'expression de l'accélération et de la connaissance de la nature du mouvement de la cabine.

Dans le repère de Frenet, on a :

$$\vec{a} = a_t\overrightarrow{u_t} + a_n\overrightarrow{u_n} = \frac{dv}{dt}\overrightarrow{u_t} + \frac{v^2}{R}\overrightarrow{u_n}$$

Pa identification on a donc $a_t = \frac{dv}{dt}$

Phase 1 : mouvement circulaire accéléré donc $\frac{dv}{dt} > 0$ donc $a_t > 0$ (CQFD)

8. Comment expliquer le fait que a_t devienne nulle ensuite ?

Phase 2 : mouvement circulaire et uniforme donc $\frac{dv}{dt} = 0$ donc $a_t = 0$ (CQFD)

9.

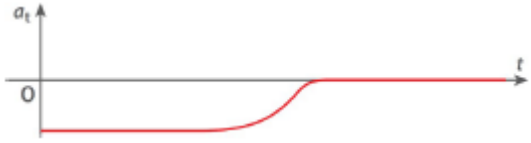

Sur votre feuille, dessiner l'allure qu'aurait l'évolution de a_t lors du ralentissement de la cabine.

les valeurs se raient négatives jusqu'à s'annuler lors de son arrêt

10. Vérifier, dans la phase 2, que les valeurs d'accélération et de vitesse sont liées par la relation $a=a_n= v^2/R$.

D'après le graphique, sur la phase 2 on a :

$a_t = 0$ m.s^{-2}

$a_n = 37{,}5$ m.s^{-2}

dans Python ou sur la représentation graphique on lit R = 7m et d'après l'énoncé v =16,6 m.s^{-1}

$\frac{v^2}{R} = \frac{16{,}6^2}{7} = 39{,}3\ m.s^{-2} = a_n$ (c'est cohérent)

VALIDER

L'accélération obtenue une fois la cabine lancée a-t-elle la valeur attendue, c'est-à-dire 4g ?

4g = 4 x 9,8 = 39,2 m.s^{-2} = a_n (CQFD)